EV

Nombre y apellidos: .....
Curso: ..... **Fecha:** .....

● Cuenta y escribe el número.

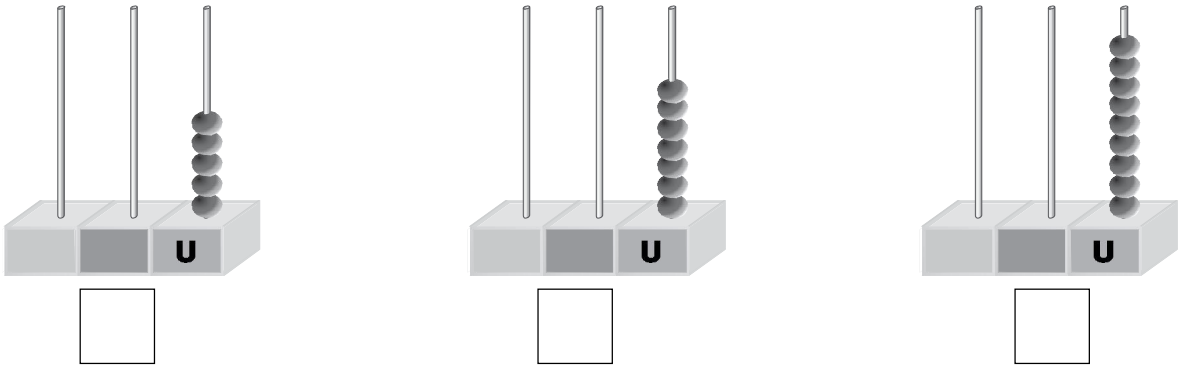

● Tacha lo que indique cada número y completa las restas.

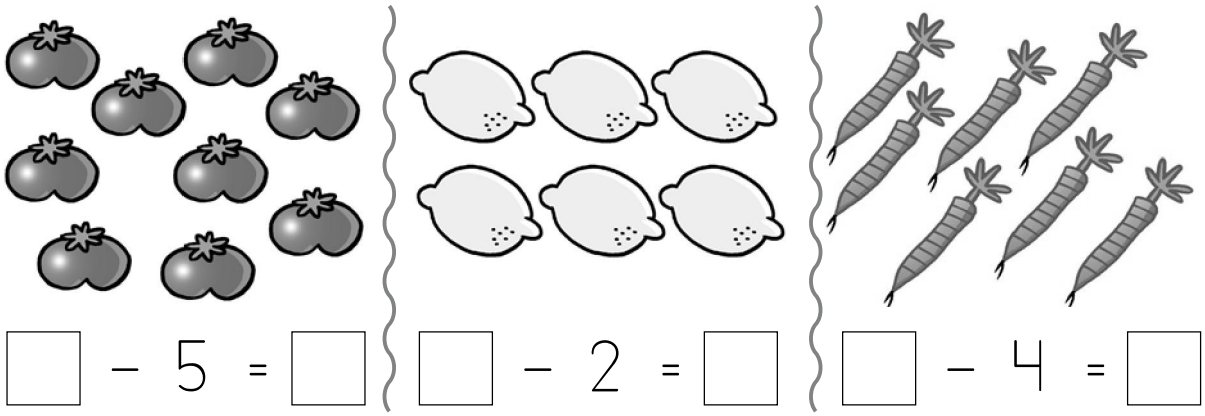

● Dibuja para que haya tantas manzanas como plátanos.

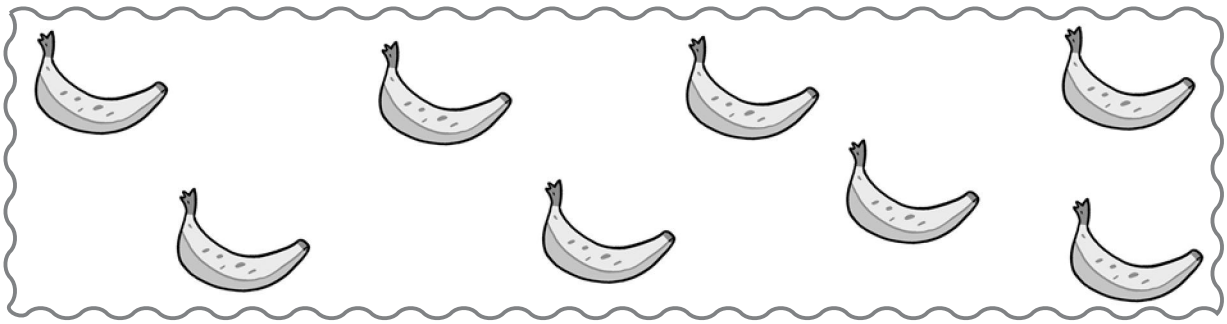

© GRUPO ANAYA, S.A., Tengo todo 1. Educación Primaria. Material fotocopiable autorizado.

www.primerodecarlos.blogspot.com

Nombre y apellidos: .....

Curso: ..... **Fecha:** .....

- Continúa la serie.

0	1								9

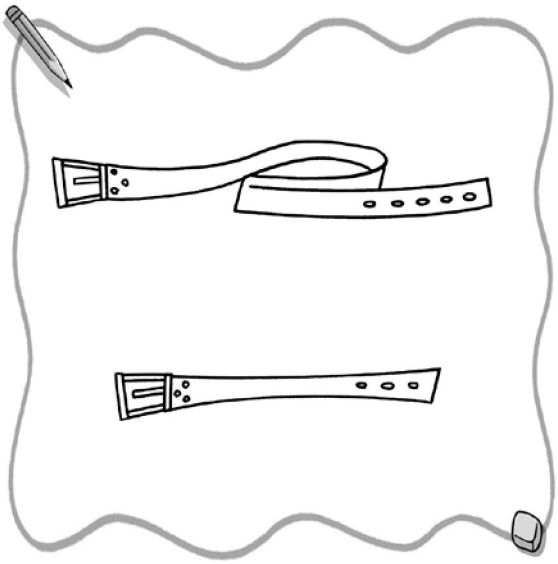

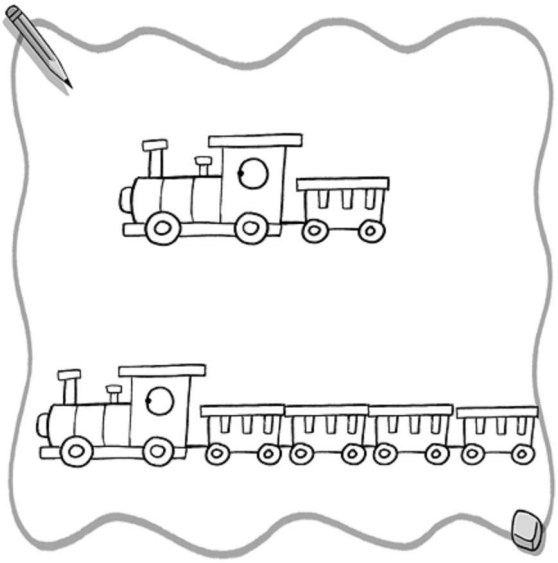

- Colorea en cada dibujo el objeto largo.

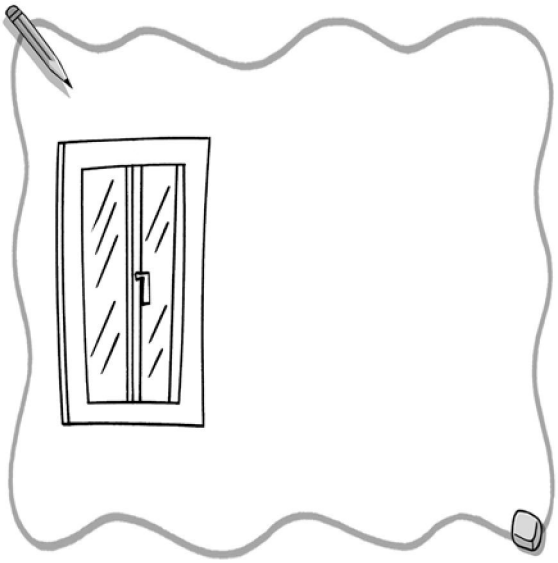

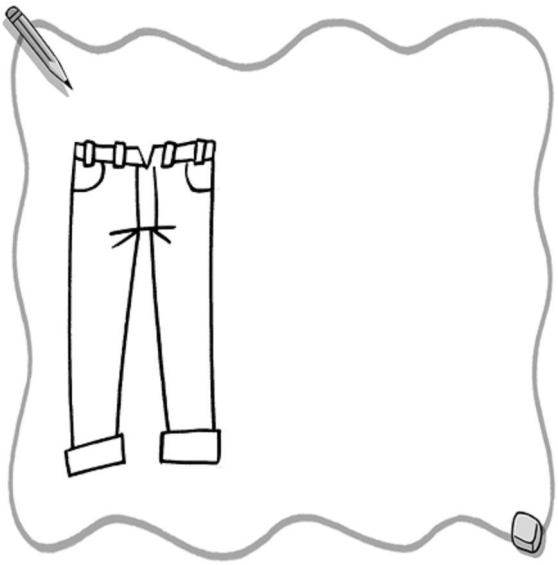

- Dibuja otro de cada que sea más ancho:

© GRUPO ANAYA, S.A., Tengo todo 1. Educación Primaria. Material fotocopiable autorizado.