UNIDAD 1
Conocimiento del Medio

EV

Nombre y apellidos: .....

Curso: www.primerodecarlos.blogspot.com **Fecha:** .....

● Colorea los elementos artificiales de este paisaje:

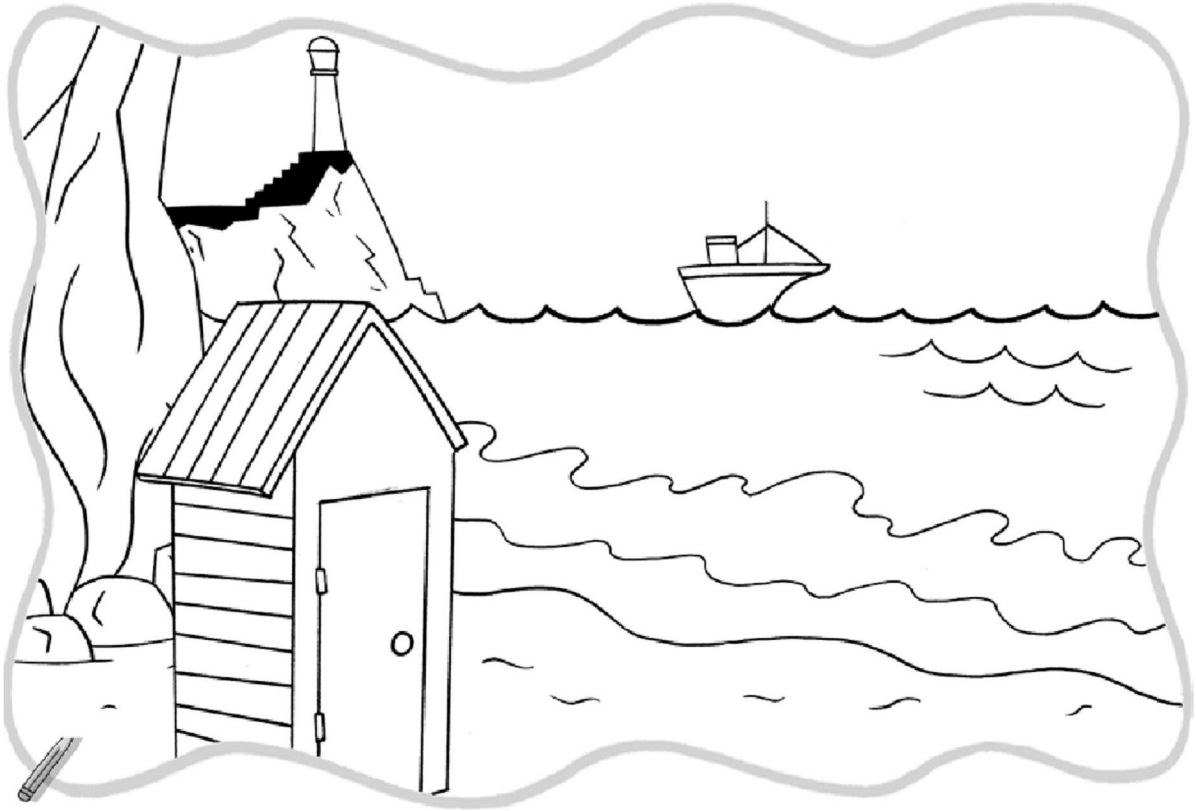

● Une cada dibujo con el tipo de paisaje que es.

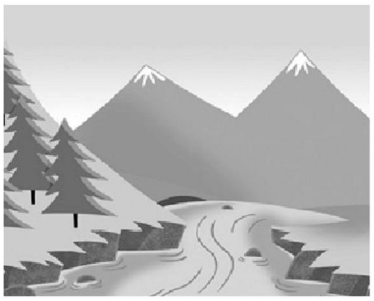

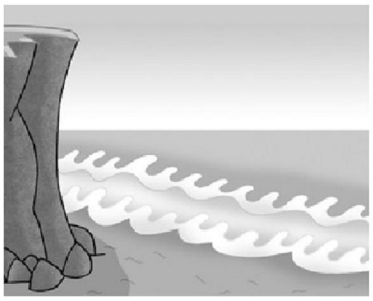

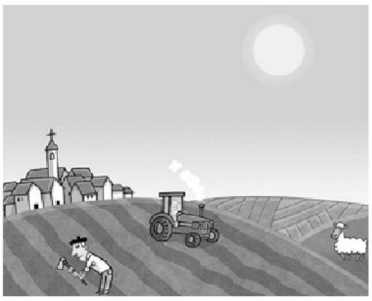

costero	llano	montañoso

© GRUPO ANAYA, S.A., Tengo todo 3. Educación Primaria. Material fotocopiable autorizado.

EV

Nombre y apellidos: .....

Curso: www.primerodecarlos.blogspot.com **Fecha:** .....

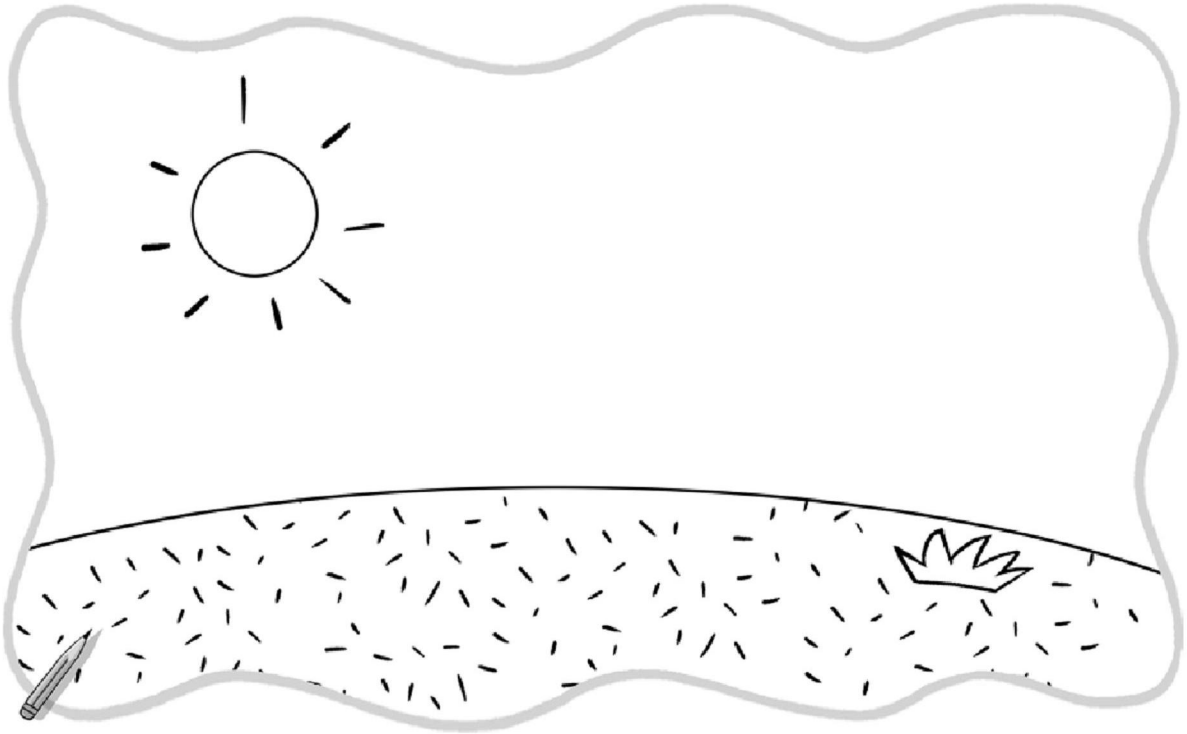

- Dibuja tres elementos naturales en este paisaje:

- Tacha los errores y escribe las palabras correctas.

La montaña es el terreno que está junto al mar.

El agua de los ríos es salada.

La playa es la costa alta.

© GRUPO ANAYA, S.A., Tengo todo 3. Educación Primaria. Material fotocopiable autorizado.